Úloha 3-8-4 MATEMATIKA - ROZMER

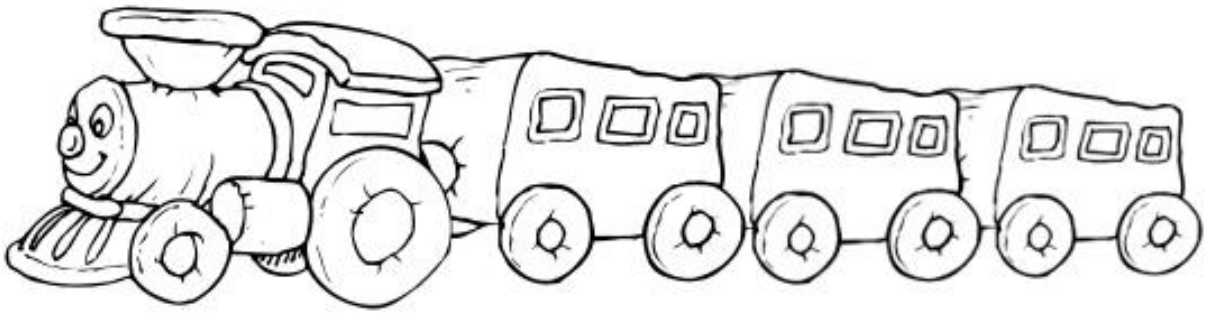

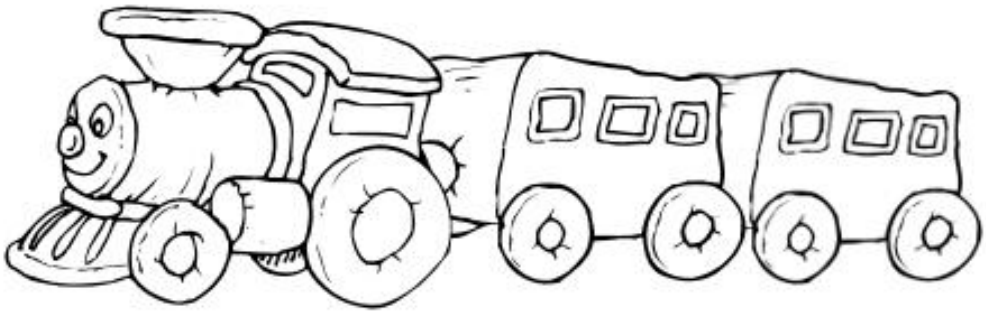

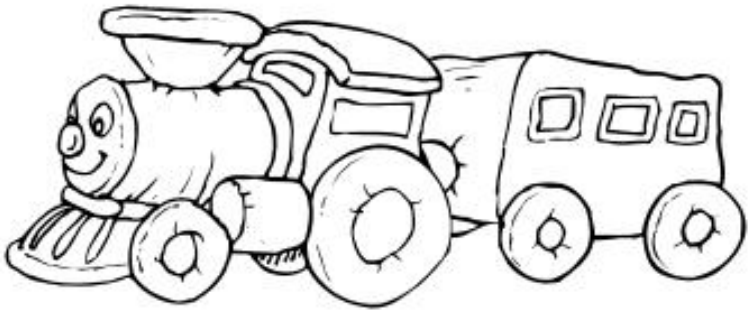

Porovnaj vláčiky podľa dĺžky. Ktorý vláčik je najdlhší?

Vyfarbi každý vláčik inou farbou a spočítaj vagóniky a kolesá na každom vláčiku.

autor: © ABC Materská škola www.abcmaterskeskoly.sk