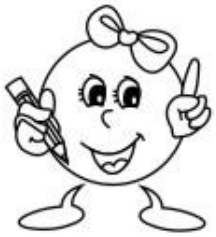

Úloha 3-14 MATEMATIKA POČÍTANIE, MNOŽINY

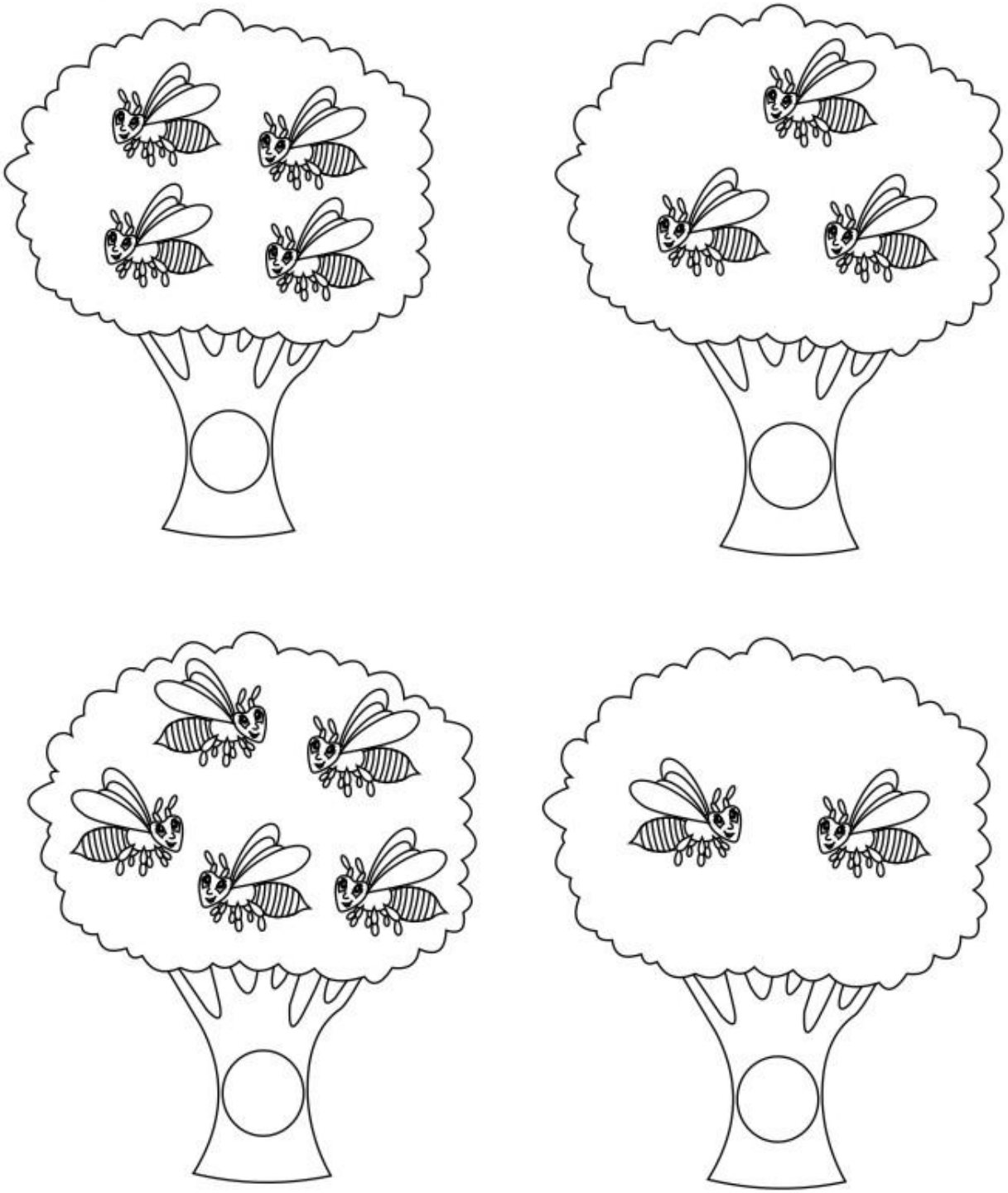

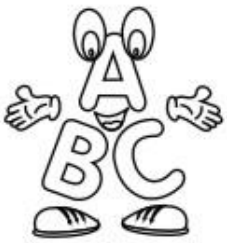

Počítame včielky. Prezri si obrázok. Koľko včielok opeľuje stromy?
Spočítaj všetky včielky na každom strome.

Správne číslo napíš do krúžku. Vyfarbi obrázok.
Každú skupinu (množinu) včielok inou farbou.